


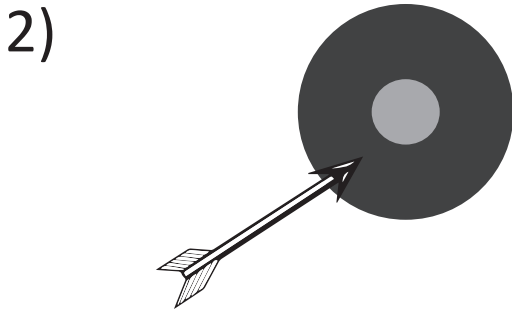


Probabilidades 2

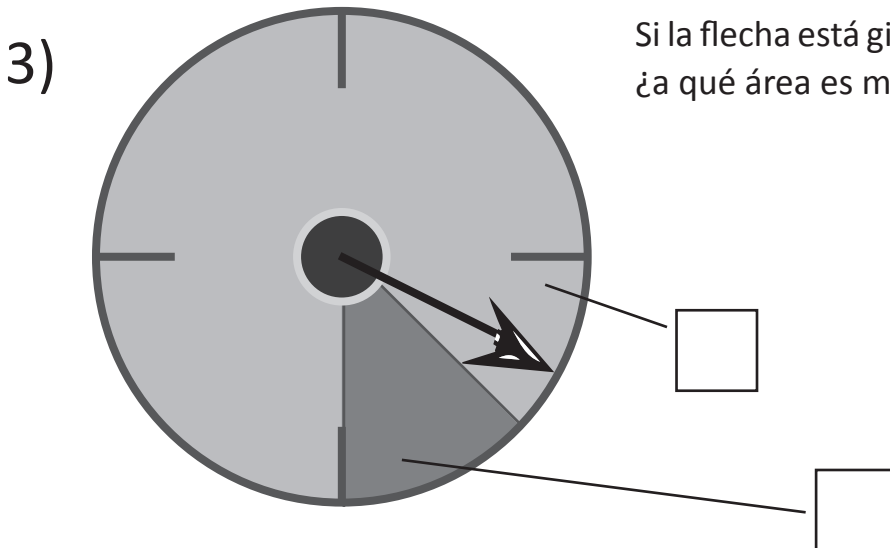
Observa, piensa y responde, haciendo un V donde corresponda.



Si tú sacas al azar un objeto de esta caja, ¿qué objeto es el más probable que saques?



Si se lanza una flecha a este blanco, ¿en qué área es más probable que caiga?



Si la flecha está girando alrededor de la rueda, ¿a qué área es más probable que apunte?