Nombre: .....

Fecha: ..... **Curso:** .....

Graficando

Recorta las figuras de abajo y pégalas en el gráfico, según corresponda. Luego, responde las preguntas.

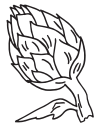	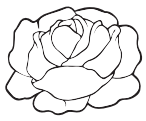	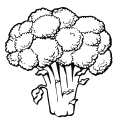	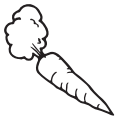

1)

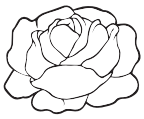

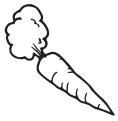

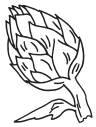

¿De cuál compraste más que 4?

2)

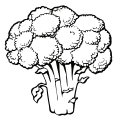

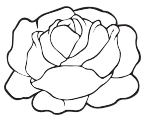

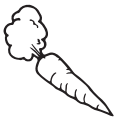

¿De cuál compraste menos cantidad?

3) ¿Cuántos 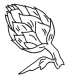 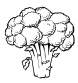 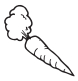 y 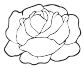 compraste en total?

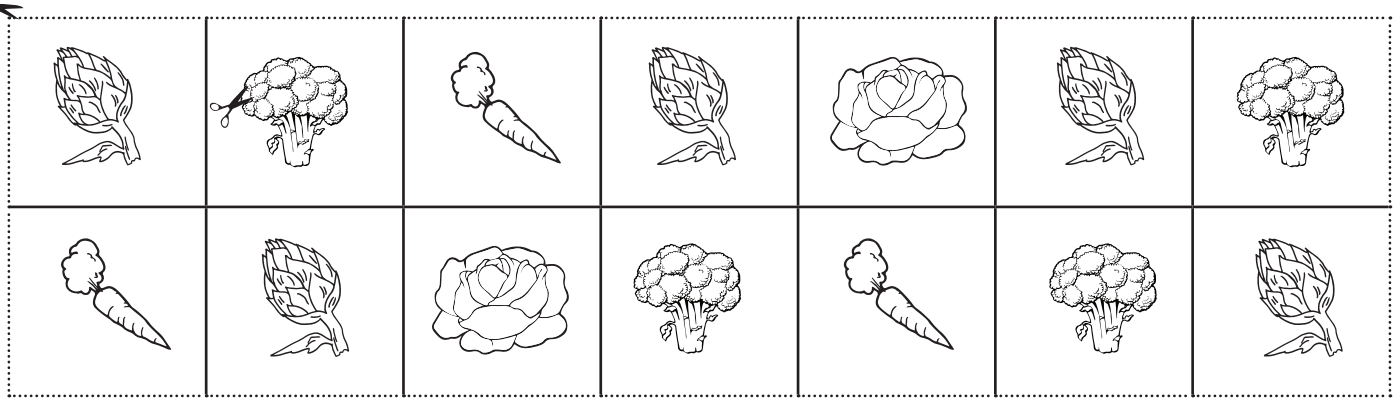

www.recursosdocentes.cl