Nombre: .....

Fecha: ..... **Curso:** .....

Tipos de ángulos

Observa:

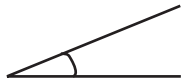

Ángulo agudo

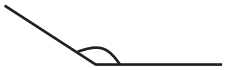

Ángulo obtuso

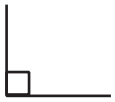

Ángulo recto

Escribe, en cada caso, si el ángulo es recto, agudo u obtuso.

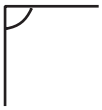

.....

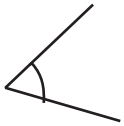

.....

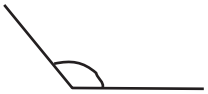

.....

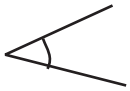

.....

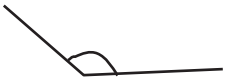

.....

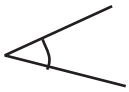

.....

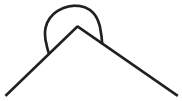

.....

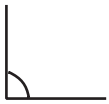

.....

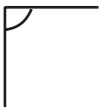

.....

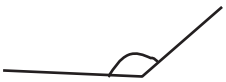

.....

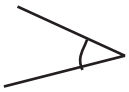

.....

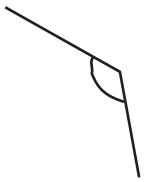

.....

En los siguientes relojes, indica diferentes horas en que las agujas del reloj formen ángulos obtusos.

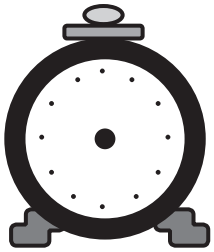

_____

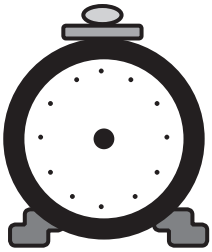

_____

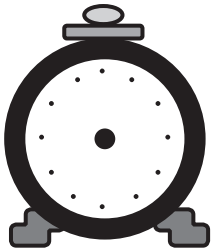

_____

www.recursosdocentes.cl